У Васи сестёр на 2 больше, чем братьев. На сколько у Васиных родителей больше дочерей, чем сыновей?

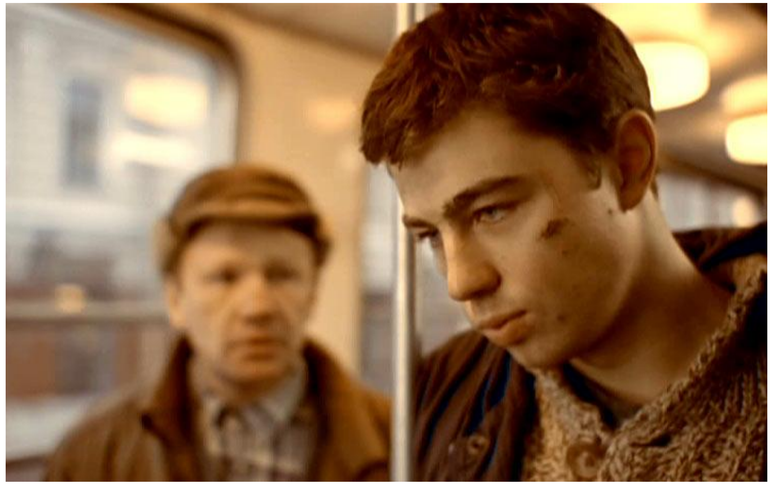

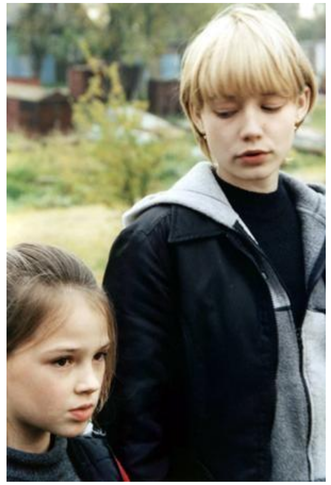

здесь бы был ВАСЯ

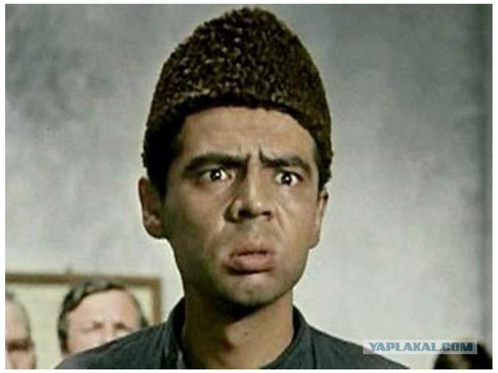

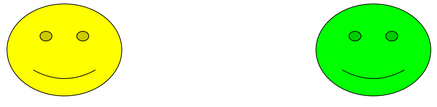

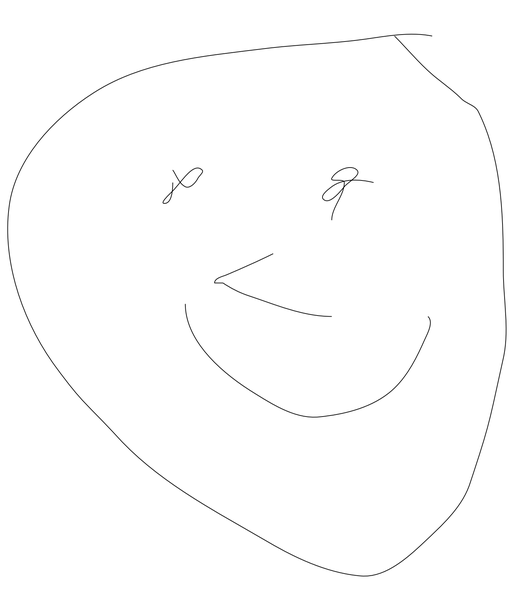

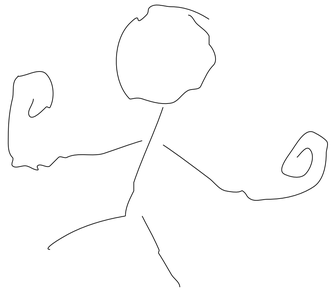

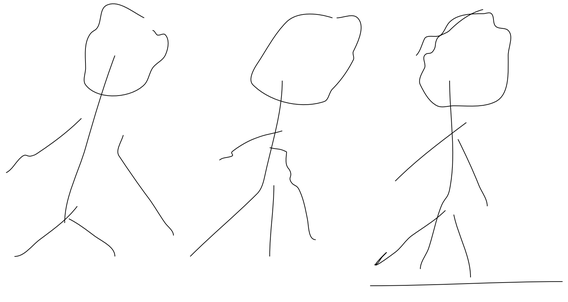

2 мужика стояли на берегах, между берегами была река. Как они встретились, если у них ничего не было

На 1 больше.