Задача 10

Не отрывая карандаша от бумаги, проведите через все

а) вершины квадрата три отрезка, вернувшись в исходную точку

б) девять точек, расположенных в виде квадрата, четыре отрезка (возвращаться в исходную точку не обязательно)

а) 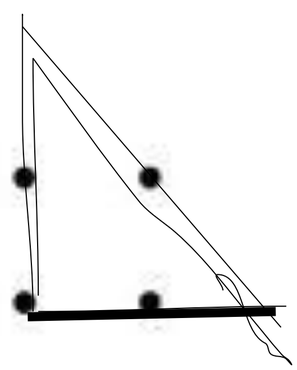

б) 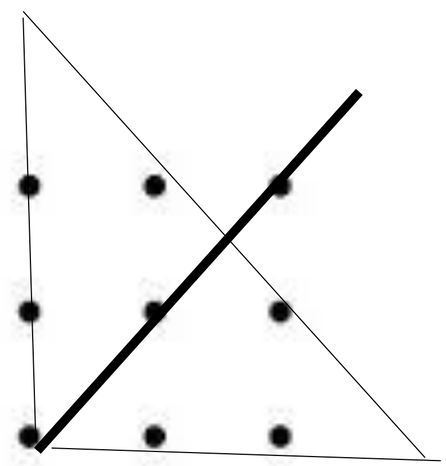

в) 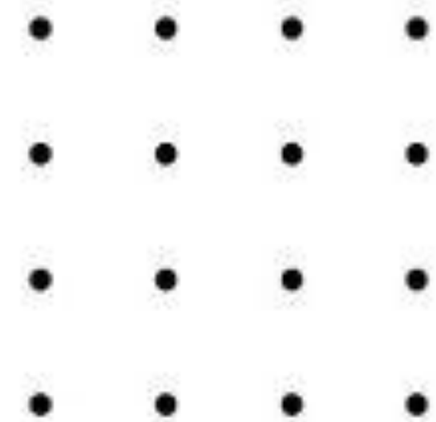

в)

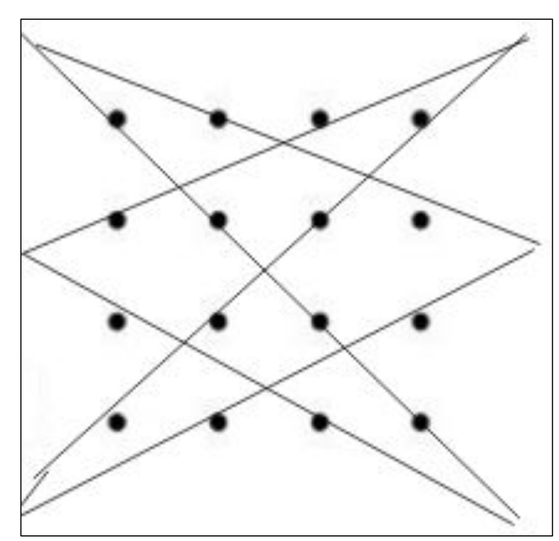

шестнадцать точек, расположенных в виде квадрата, шесть отрезков, вернувшись в исходную точку.